WISKUNDE HULP

TYD MAKLIK GEMAAK

Nienke Nieuwenhuizen

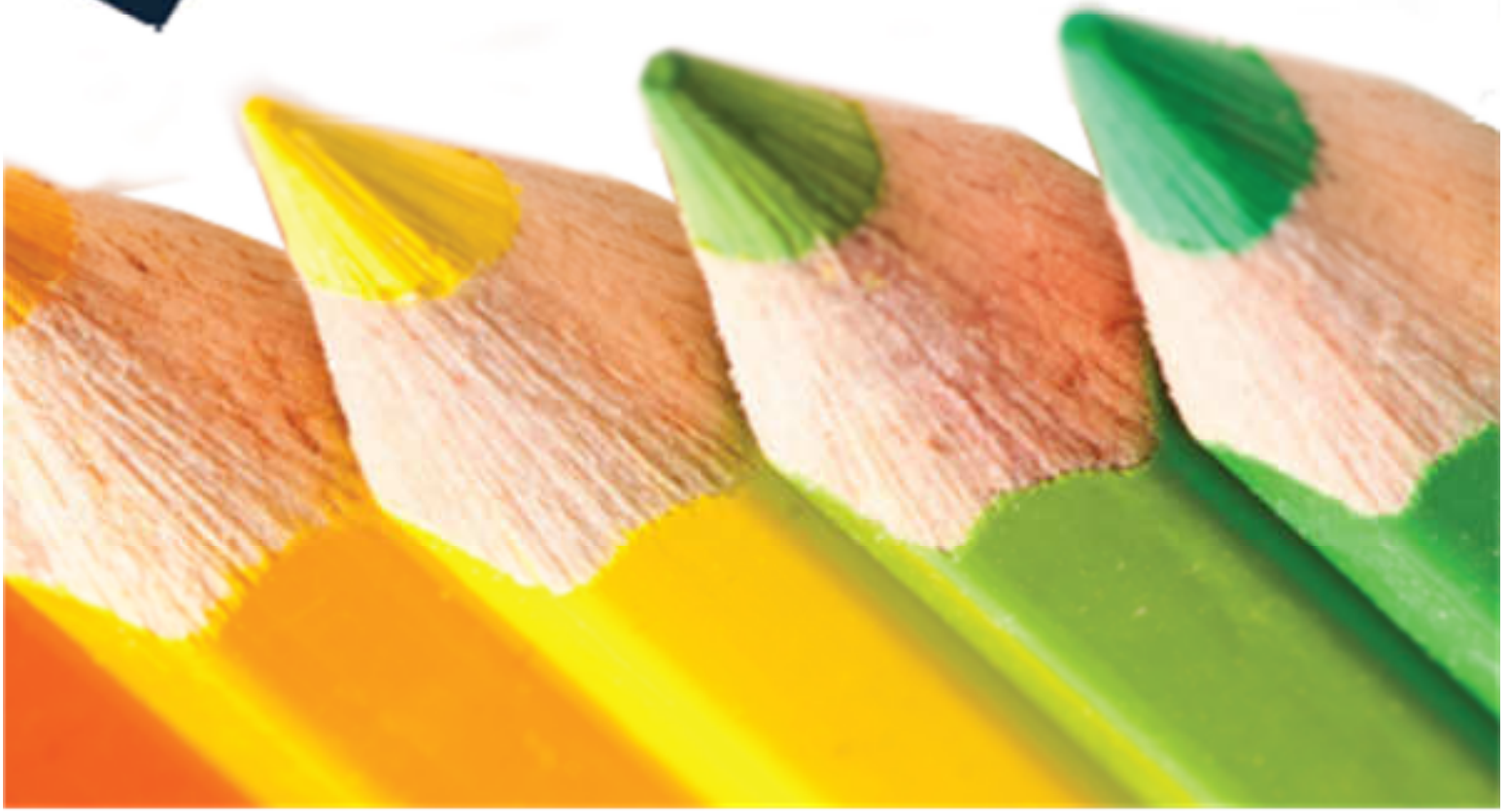

Inhoudsopgawe

1	Analoog tyd	1
2	Digitale tyd	33
3	Herleiding	53
	ANTWOORDE	69

ANALOOG TYD

URE

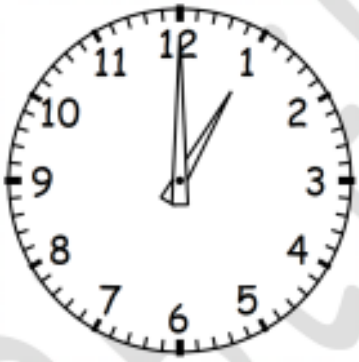

Die **lang wyser** is op die 12 en die **kort wyser** wys watter uur dit is. Hierdie horlosie wys **1 uur**.

VOORBEELD

Aktiwiteit 1

Vul die korrekte tyd in:

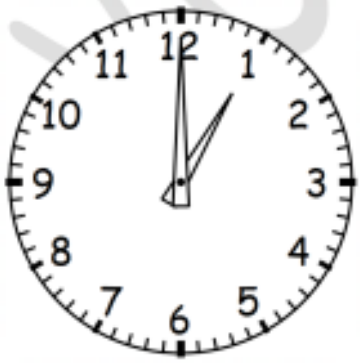	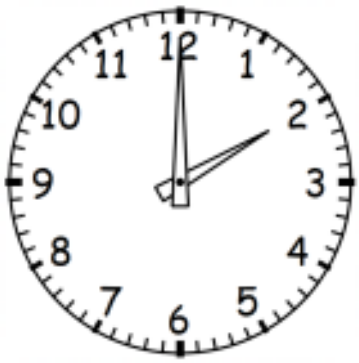	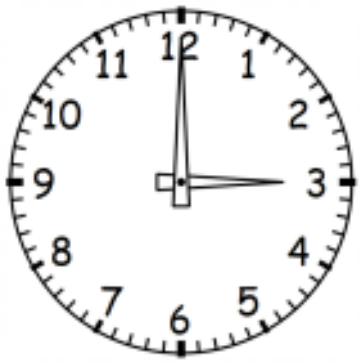

© Nienke Nieuwenhuizen

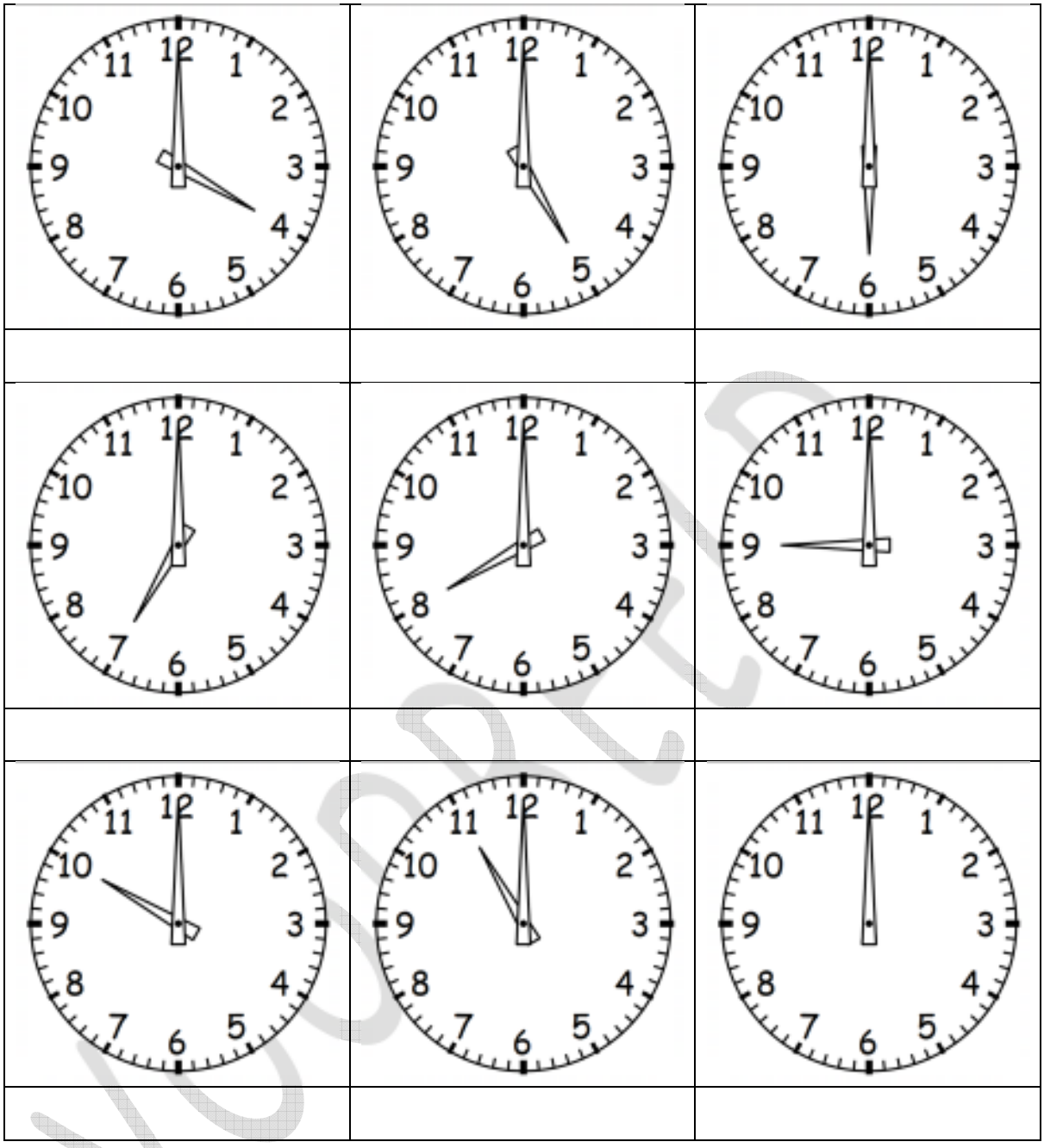

VOORBEELD

HALFURE

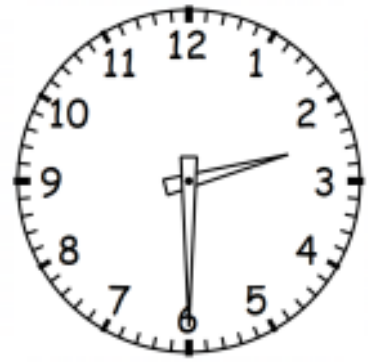

Die **lang wyser** is op die 6 (half). Die kort wyser (ure) is tussen die 2 en 3. Dis nou **half 3.**

Aktiwiteit 2

Vul die korrekte tyd in:

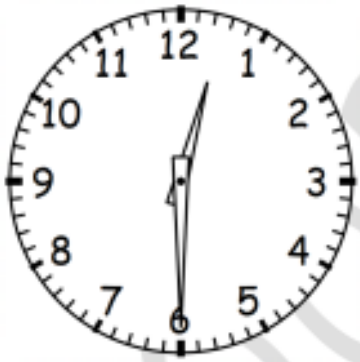	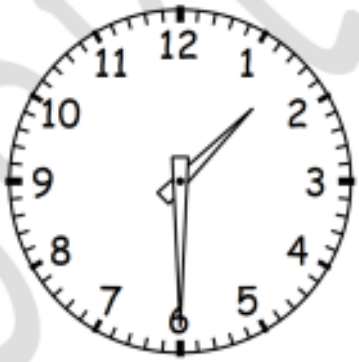	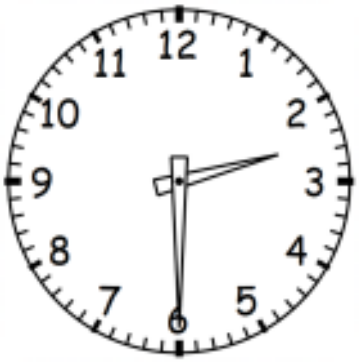
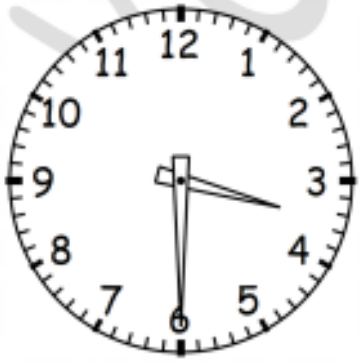	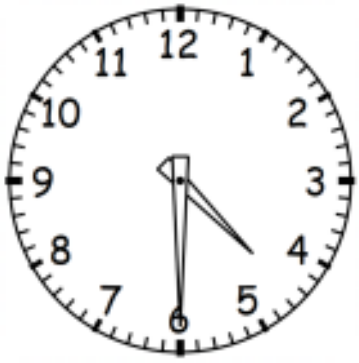	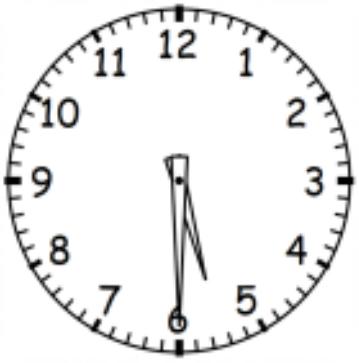

VOORBEELD

 © Nienke Nieuwenhuizen

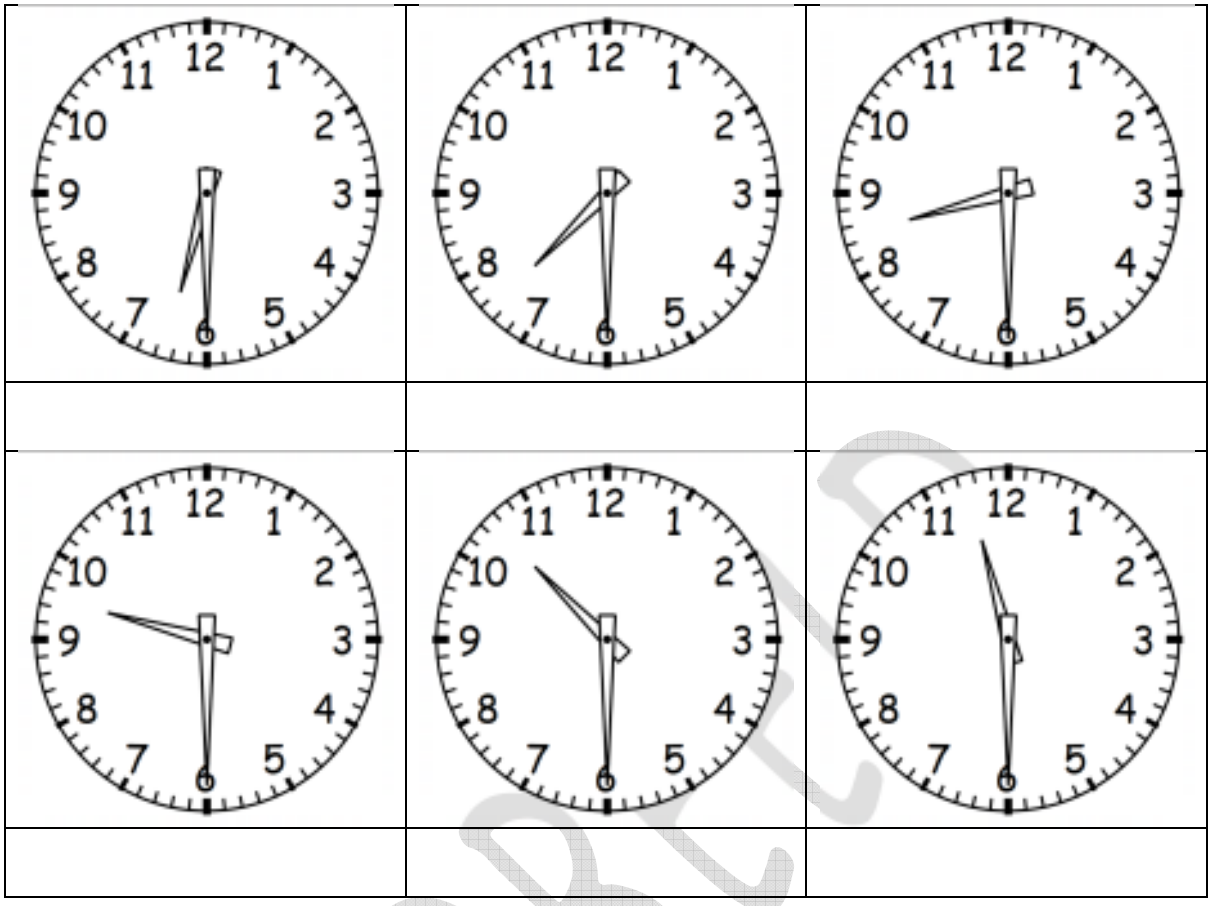

KWART OOR

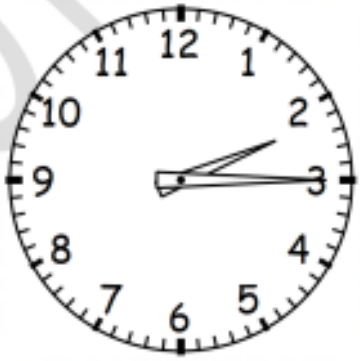

Die **lang wyser** is op die 3 (kwart oor). Die kort wyser (ure) is op die 2. Dis nou **kwart oor 2.**

VOORBEELD

 © Nienke Nieuwenhuizen

Aktiwiteit 3

Vul die korrekte tyd in:

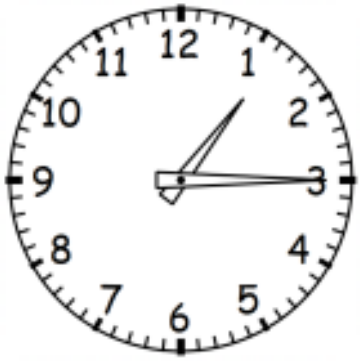	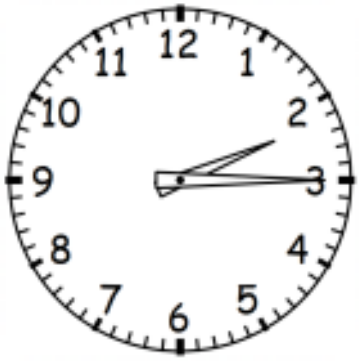	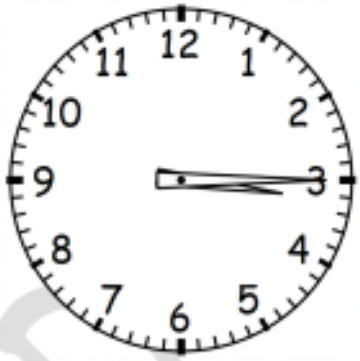
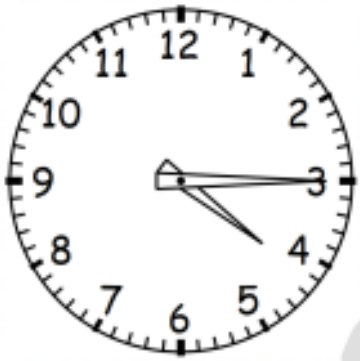	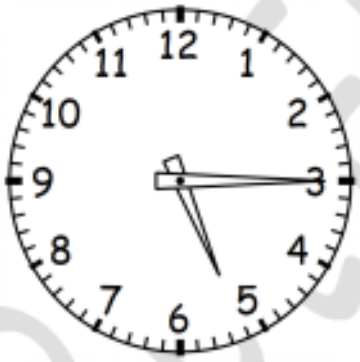	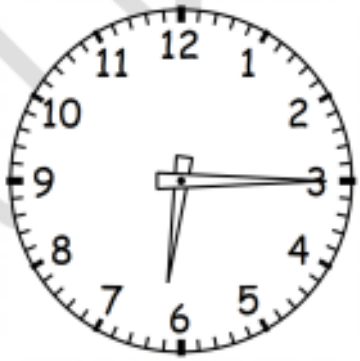
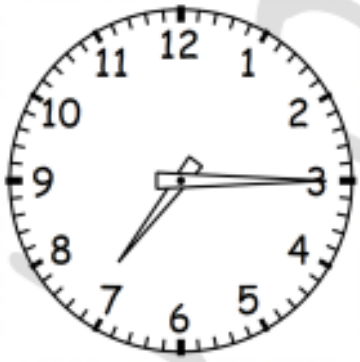	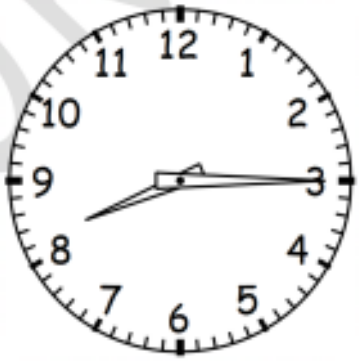	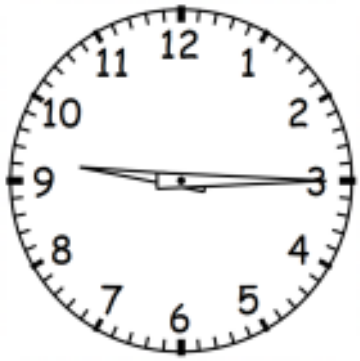

WORD.ID

WISKUNDE WENNERS

www.wiskundewenners.co.za

0835795369

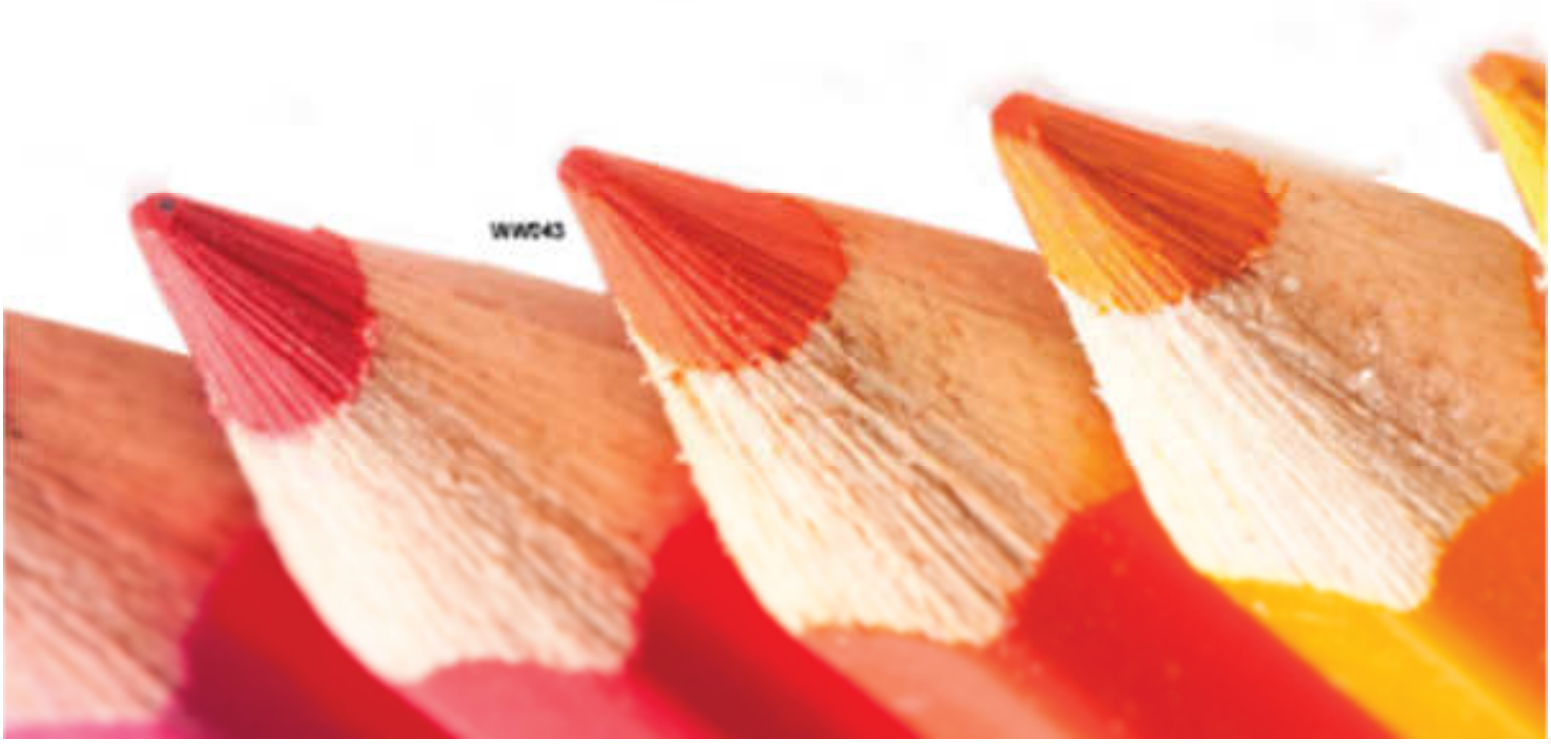